ÂGE D'OR	L'ÂGE D'OR DANS L'*ARA PACIS AUGUSTAE* (13-9 AV.JC)

I/ CIRCONSTANCES ET LIEU DE CONSTRUCTION

A/ Les circonstances

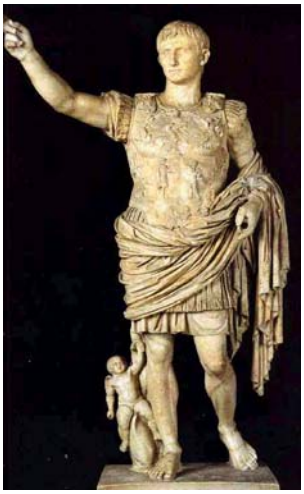

Monument érigé à l'époque d'.....

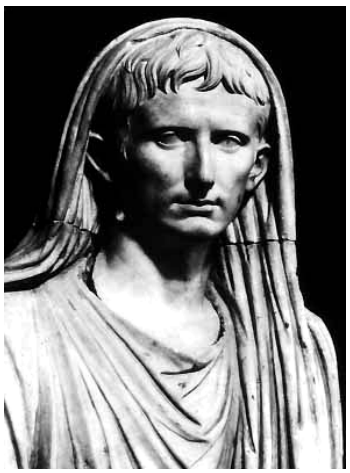

B/ Le lieu et la construction

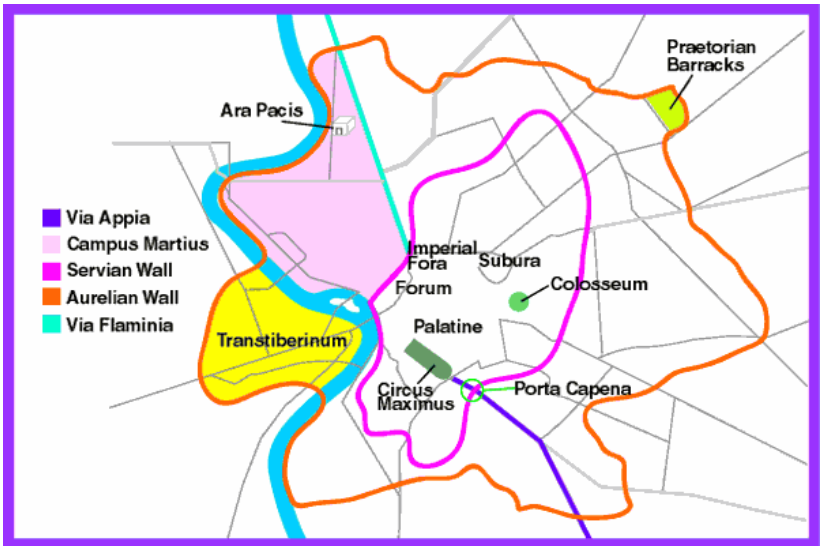

Le jour d'un retour d'..... à Rome le ....., le Sénat décrète qu'un monument commémoratif sera consacré près du Champ de Mars, à l'ouest de la via Flaminia qu'il a empruntée, et que les magistrats, prêtres et Vestales y offriront un sacrifice tous les ans.

Consécration du monument quatre ans plus tard, le .....

C/ Le sens du monument

II/ PLAN GÉNÉRAL

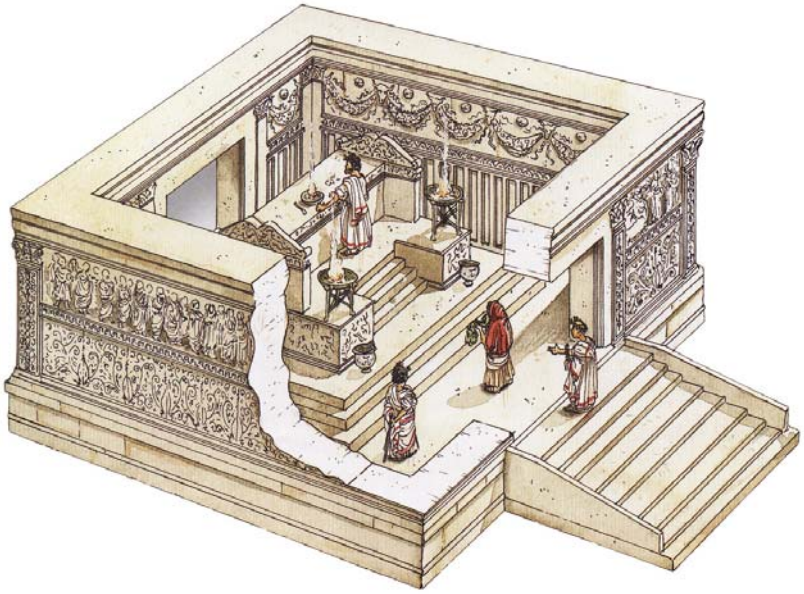

1/
.....
.....
.....
.....
2/
.....
.....
.....
.....
3/
.....
.....
.....
.....

III/ L'INTÉRIEUR DE L'ENCEINTE

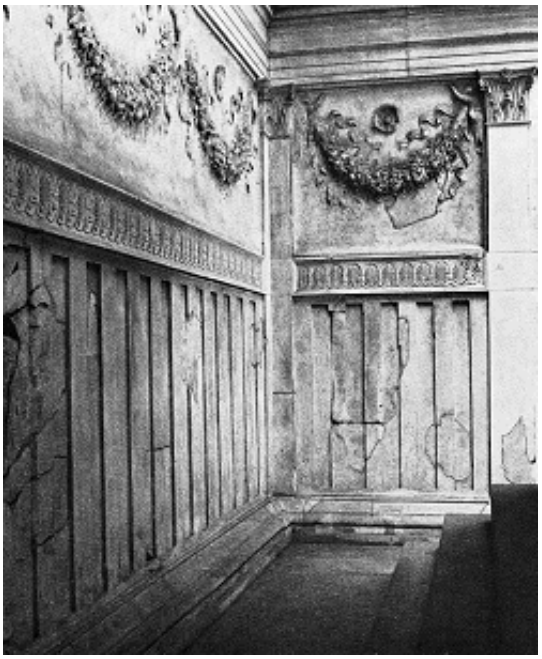

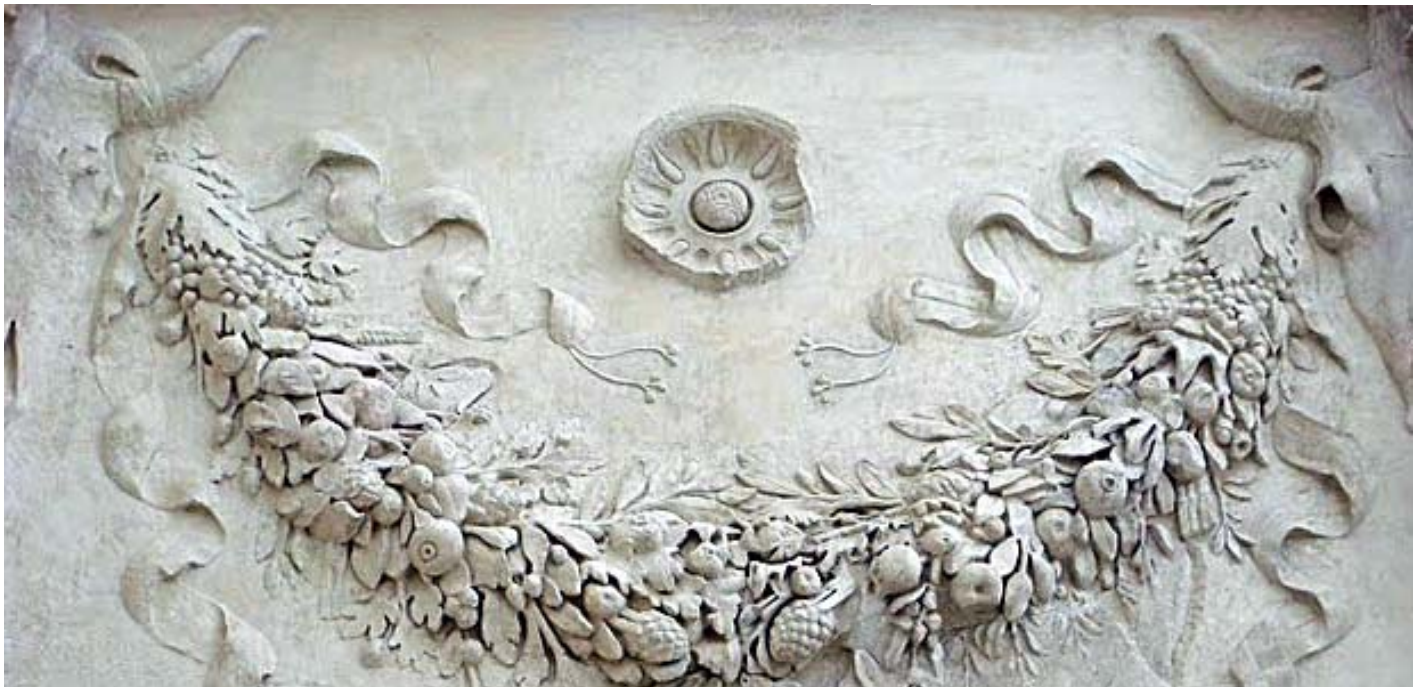

IV/ LES BAS-RELIEFS

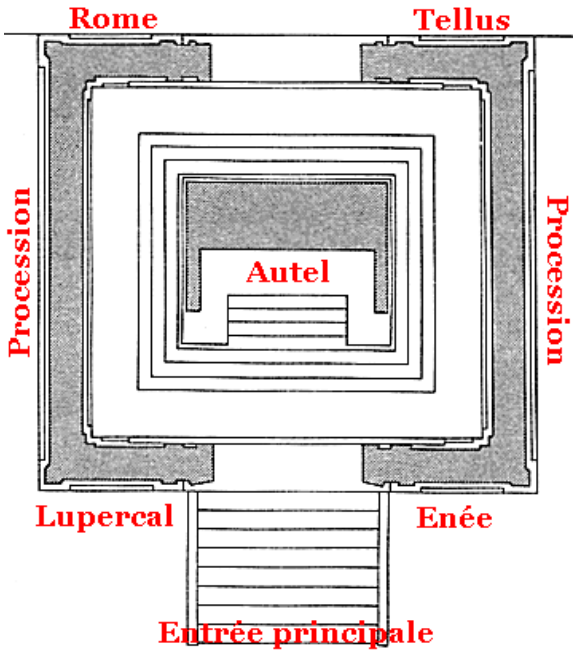

A/ Le bas-relief de Rome

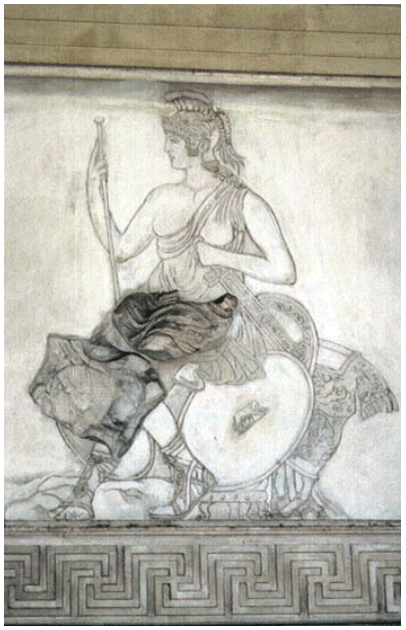

B/ Les rinceaux

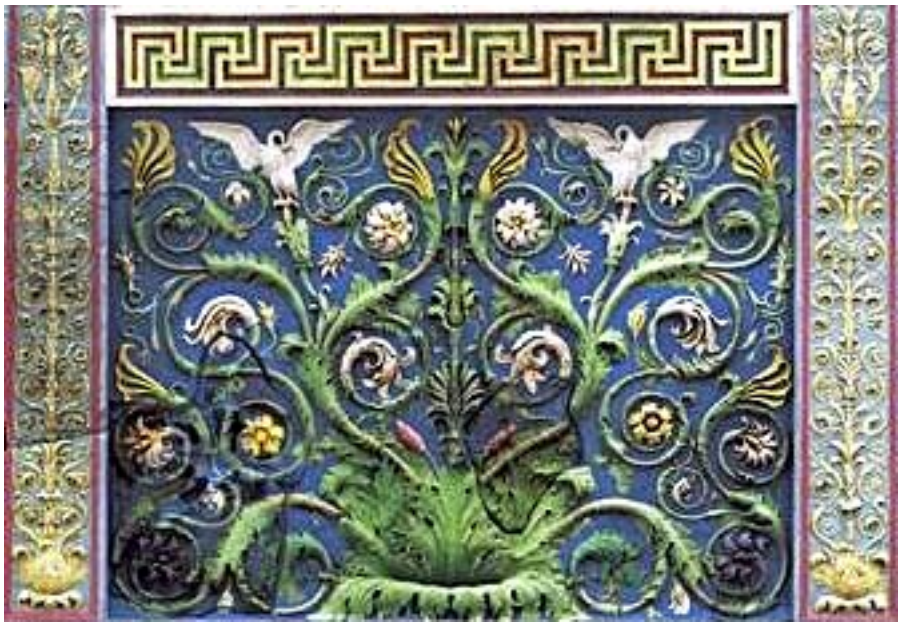

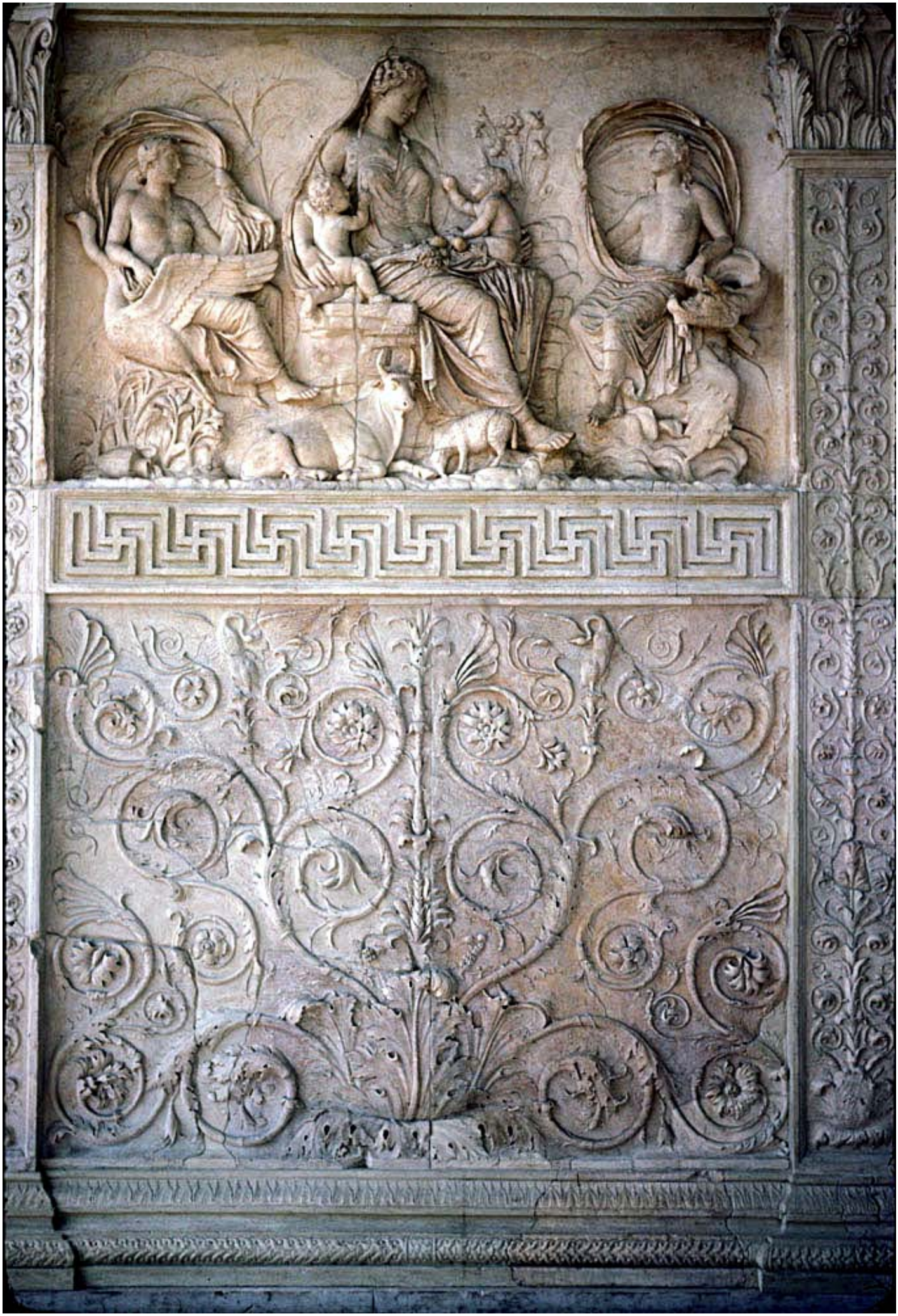

C/ Le bas-relief de Tellus

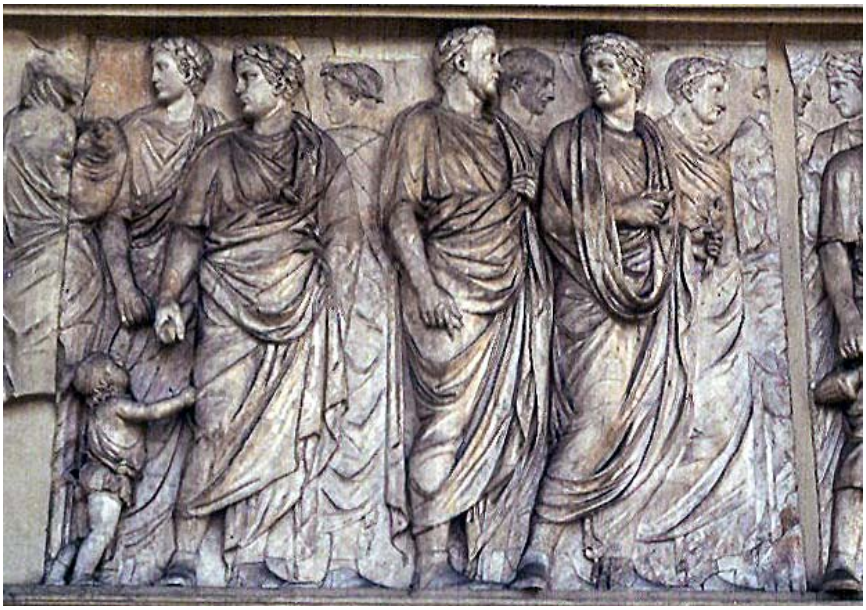

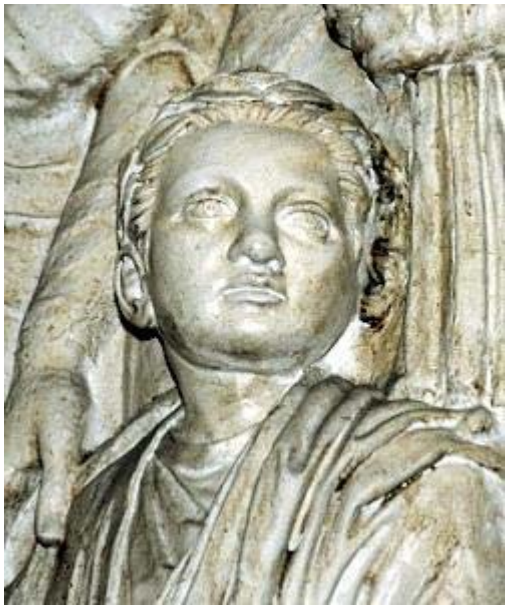

D/ Les processions